Colegio Gabriela Mistral Coronel
Asignatura: Matemática
Unidad: Conocer hasta el número 50.
Docente: Patricia Cifuentes Santander

GUIA N° 1: Números hasta 10

Nombre: _____ Curso: _____

Instrucciones:
- Escucha con atención cada instrucción.
- Toma correctamente el lápiz.
- Tiene una postura corporal acorde a la escritura.
- Escribe de izquierda a derecha.

1. Escribe los números de forma aleatoria del 0 al 10 que dictará tu apoderado.

El número se debe dictar pausado y repetir dos veces.

2. Dibuja la cantidad de círculos que representa cada número.

4 **7** **10**

3.

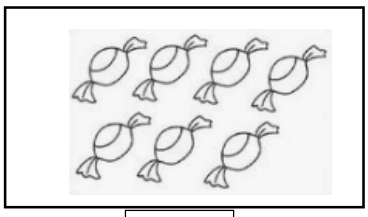

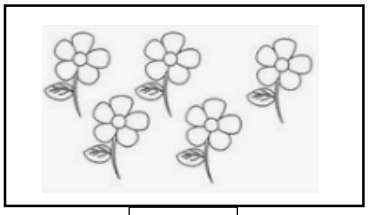

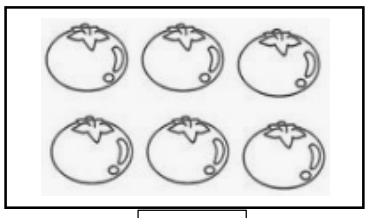

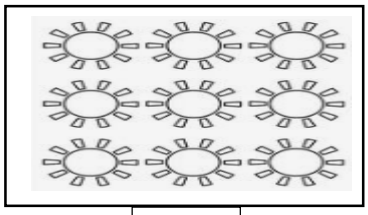

Cuenta los elementos y escribe el número que corresponda. Utiliza la estrategia del tachado.

4. Dibuja los elementos que faltan para completar la cantidad que indica el número.

5

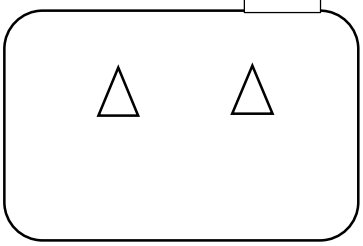

8

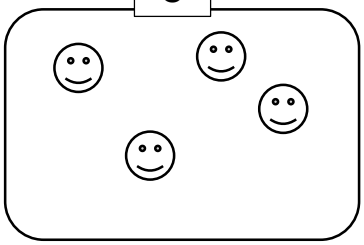

4

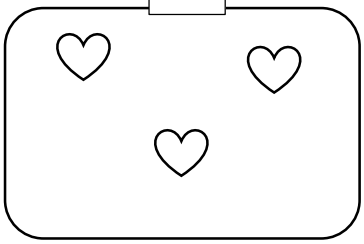

9

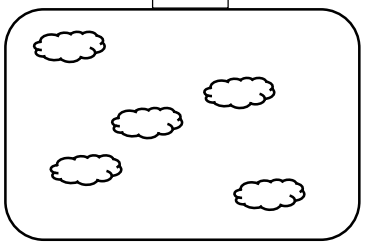

5. Encierra la cantidad que se pide en cada caso.

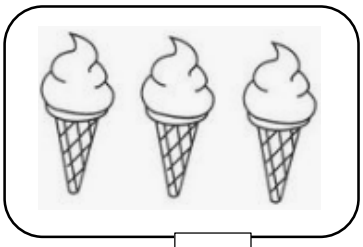

1

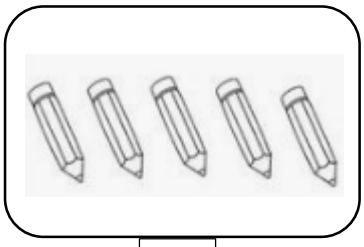

4

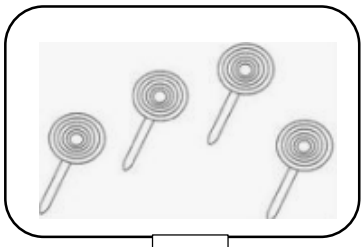

2

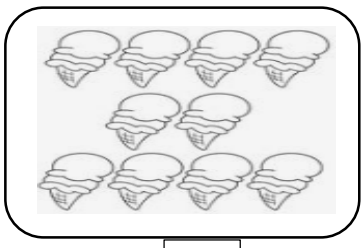

6

6.

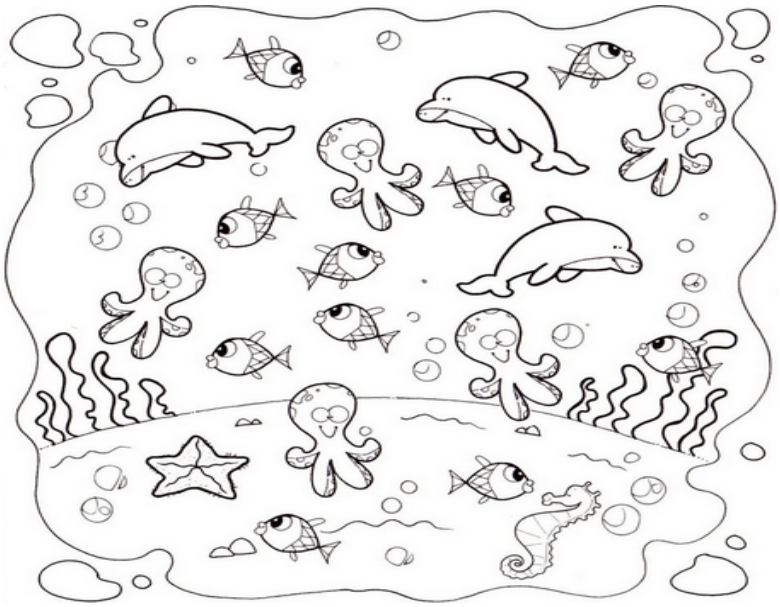

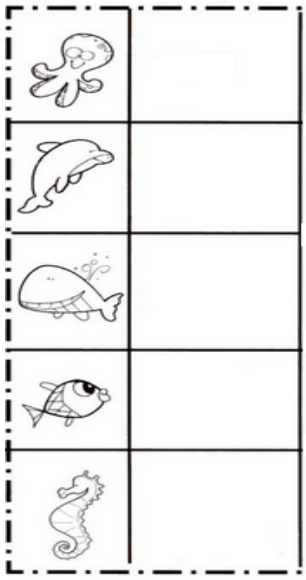

¿Cuántos hay? escribe el número en cada recuadro recuerda usar la estrategia del tachado.

7.

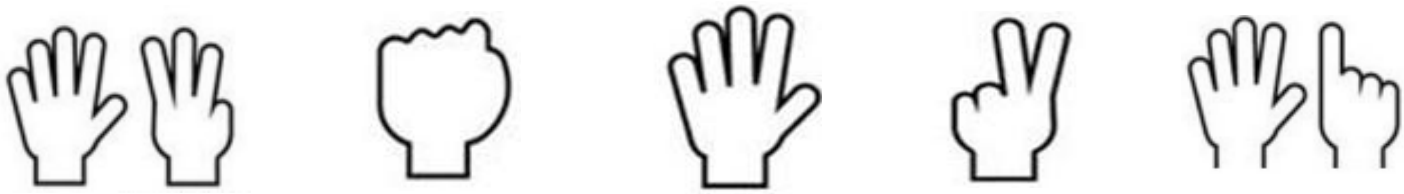

Une con distinto color los dedos de las manos con el número correcto.

5	7	2	0	8	6